INTERROGAZIONE

TRIANGOLI

CLASSE QUINTA

www.sansaldero.it - Maestro Alessandro -

1)

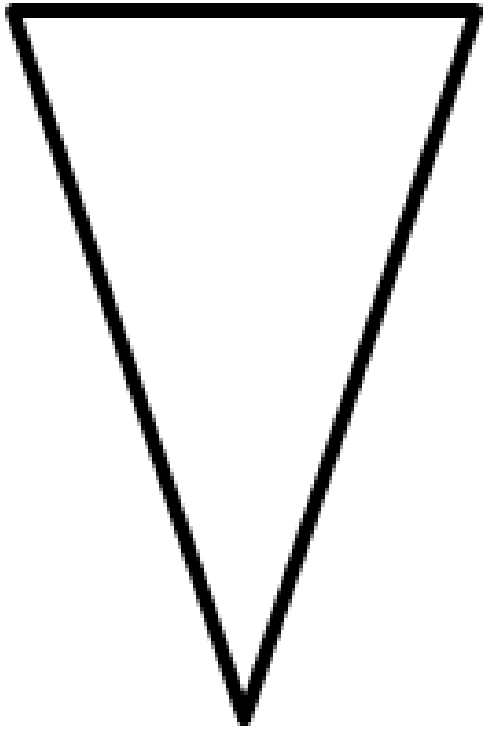

Come NON posso chiamare questo triangolo?

A) OTTUSANGOLO

B) ACUTANGOLO

C) ISOSCELE

2)

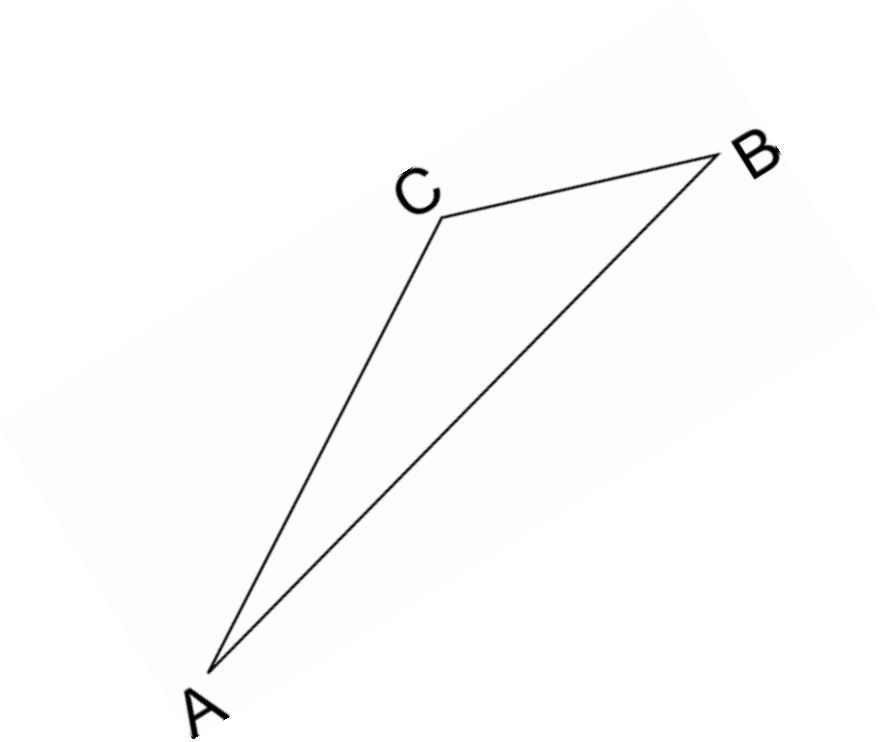

Come si chiama questo triangolo?

A) OTTUSANGOLO
B) ACUTANGOLO
C) EQUILATERO
D) RETTANGOLO
E) ISOSCELE

3)

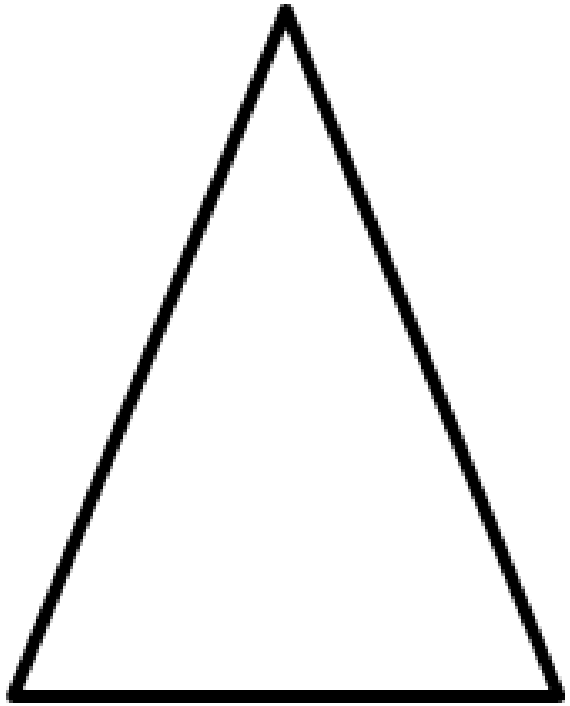

Come si chiama questo triangolo?

A) OTTUSANGOLO

B) SCALENO

C) EQUILATERO

D) RETTANGOLO

E) ISOSCELE

4)

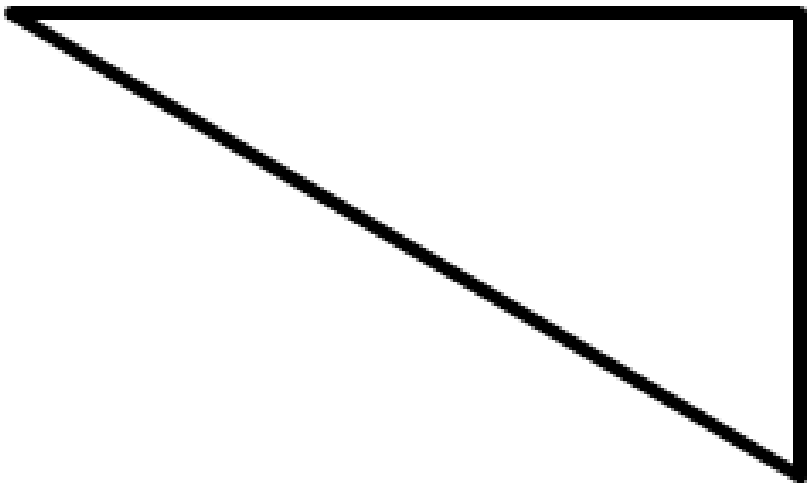

Come si chiama questo triangolo?

A) OTTUSANGOLO
B) ACUTANGOLO
C) EQUILATERO
D) RETTANGOLO
E) ISOSCELE

5)

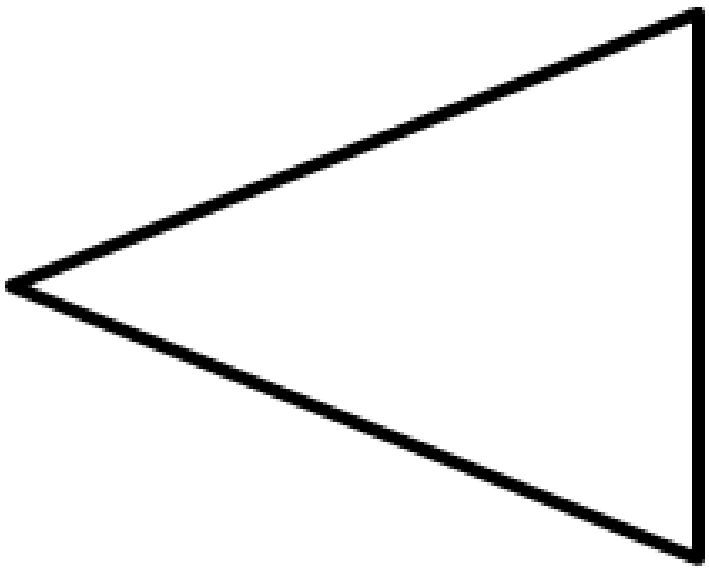

Come si chiama questo triangolo?

A) OTTUSANGOLO
B) SCALENO
C) EQUILATERO
D) ISOSCELE
E) RETTANGOLO

6)

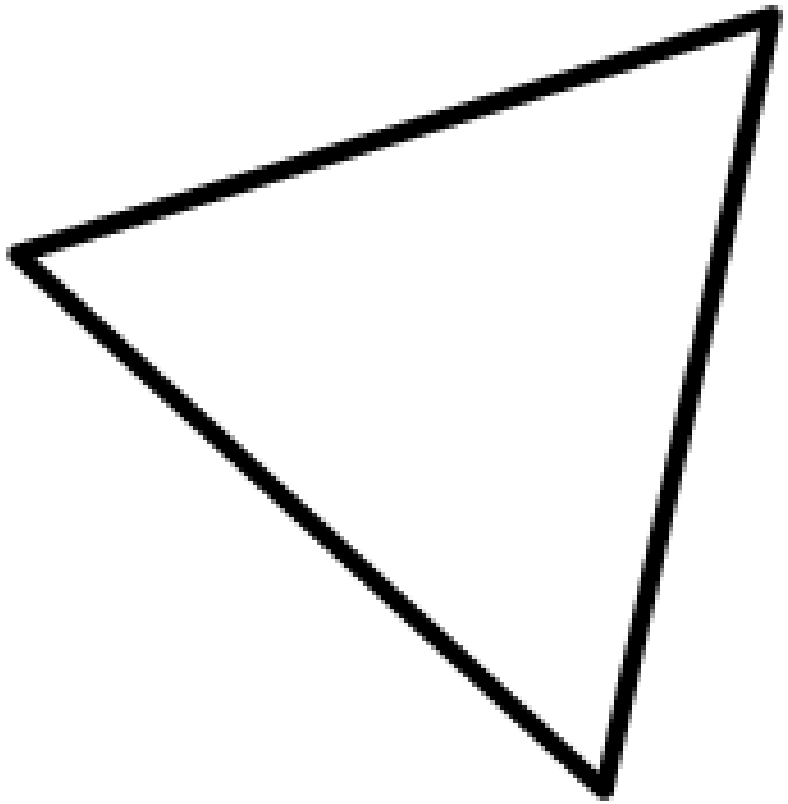

Come si chiama questo triangolo?

A) OTTUSANGOLO
B) ACUTANGOLO
C) SCALENO
D) RETTANGOLO
E) ISOSCELE

7)

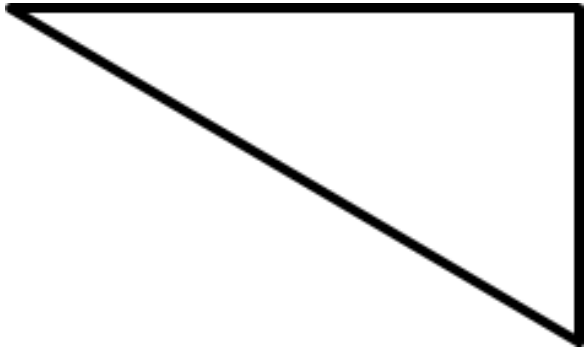

Come si chiama questo triangolo?

A) SCALENO E OTTUSANGOLO

B) SCALENO E RETTANGOLO

C) ISOSCELE E RETTANGOLO

D) EQUILATERO E ACUTANGOLO

E) SCALENO E ACUTANGOLO

8)

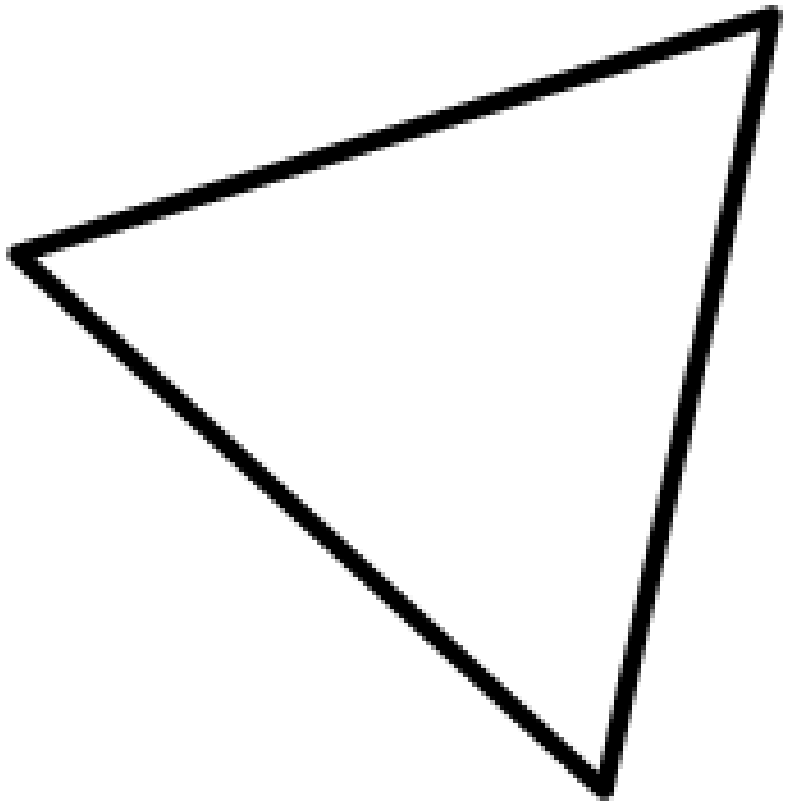

Come NON posso chiamare questo triangolo?

A) OTTUSANGOLO

B) ACUTANGOLO

C) EQUILATERO

9)

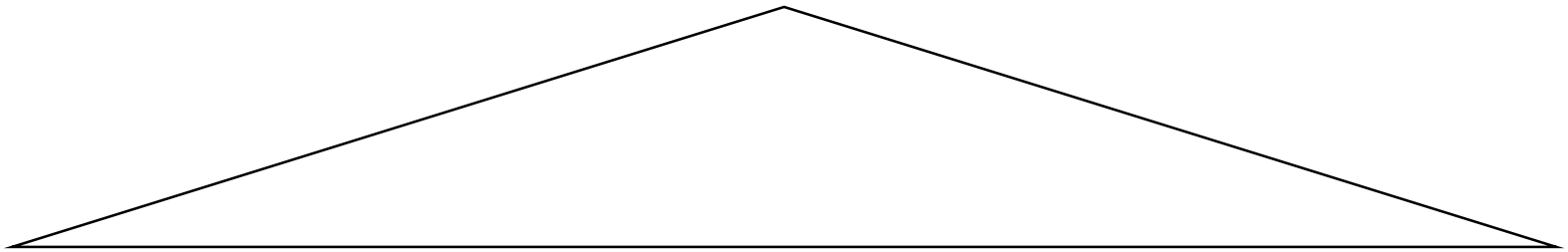

Come si chiama questo triangolo?

A) SCALENO E OTTUSANGOLO

B) ISOSCELE E RETTANGOLO

C) ISOSCELE E OTTUSANGOLO

D) EQUILATERO E ACUTANGOLO

E) SCALENO E ACUTANGOLO

10)

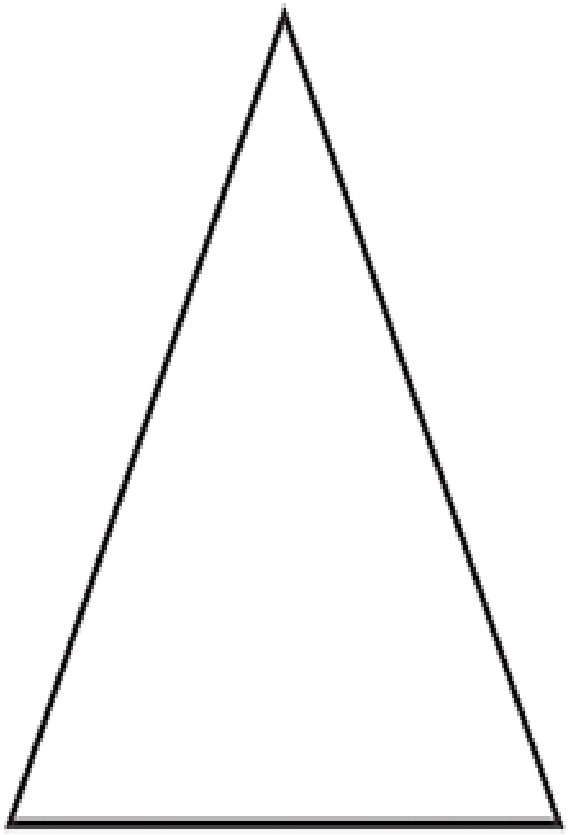

Come si chiama questo triangolo?

A) OTTUSANGOLO
B) ACUTANGOLO E SCALENO
C) EQUILATERO E ACUTANGOLO
D) RETTANGOLO ED EQUILATERO
E) ISOSCELE E ACUTANGOLO